Le lapin de Pâques

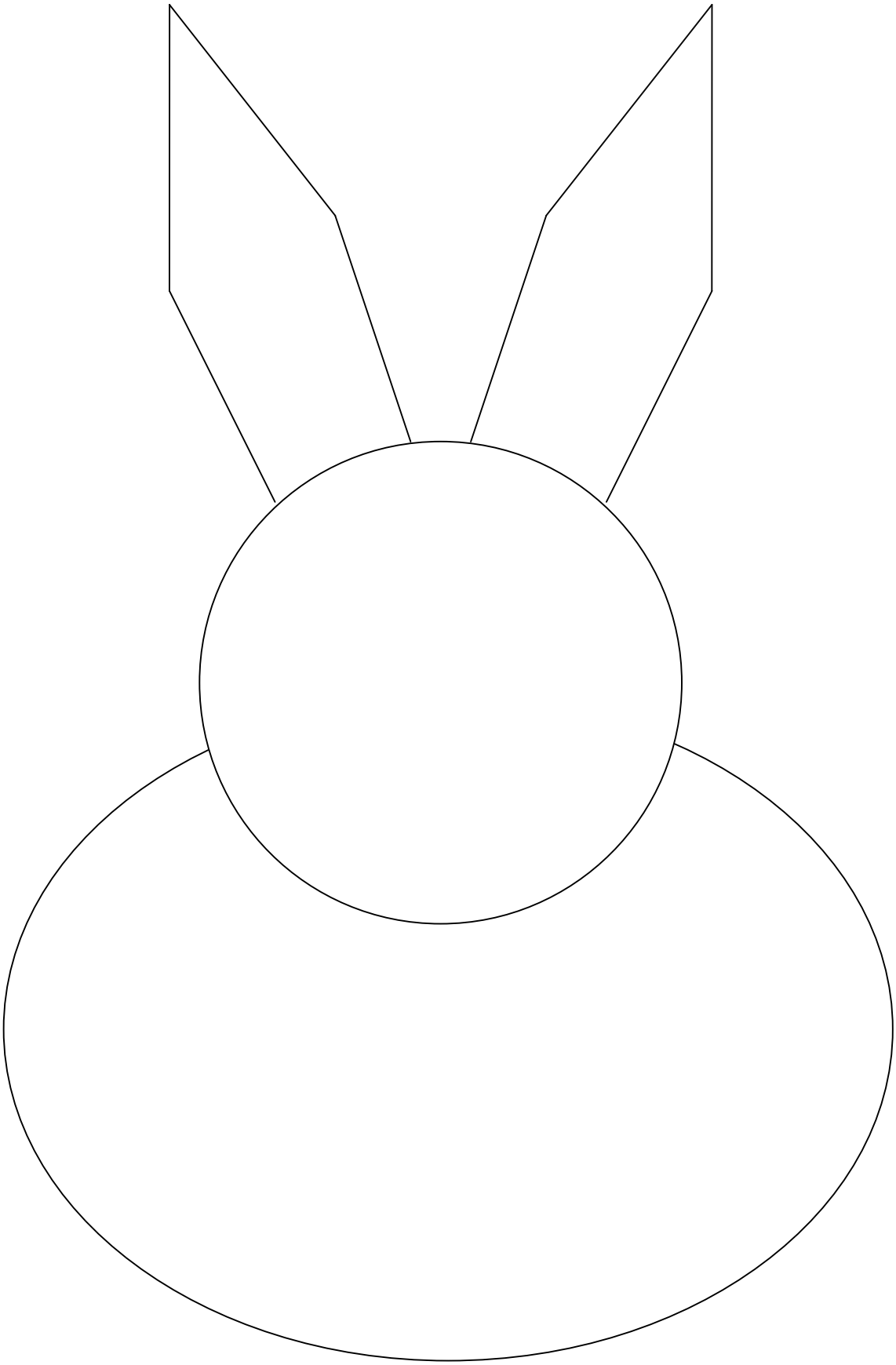

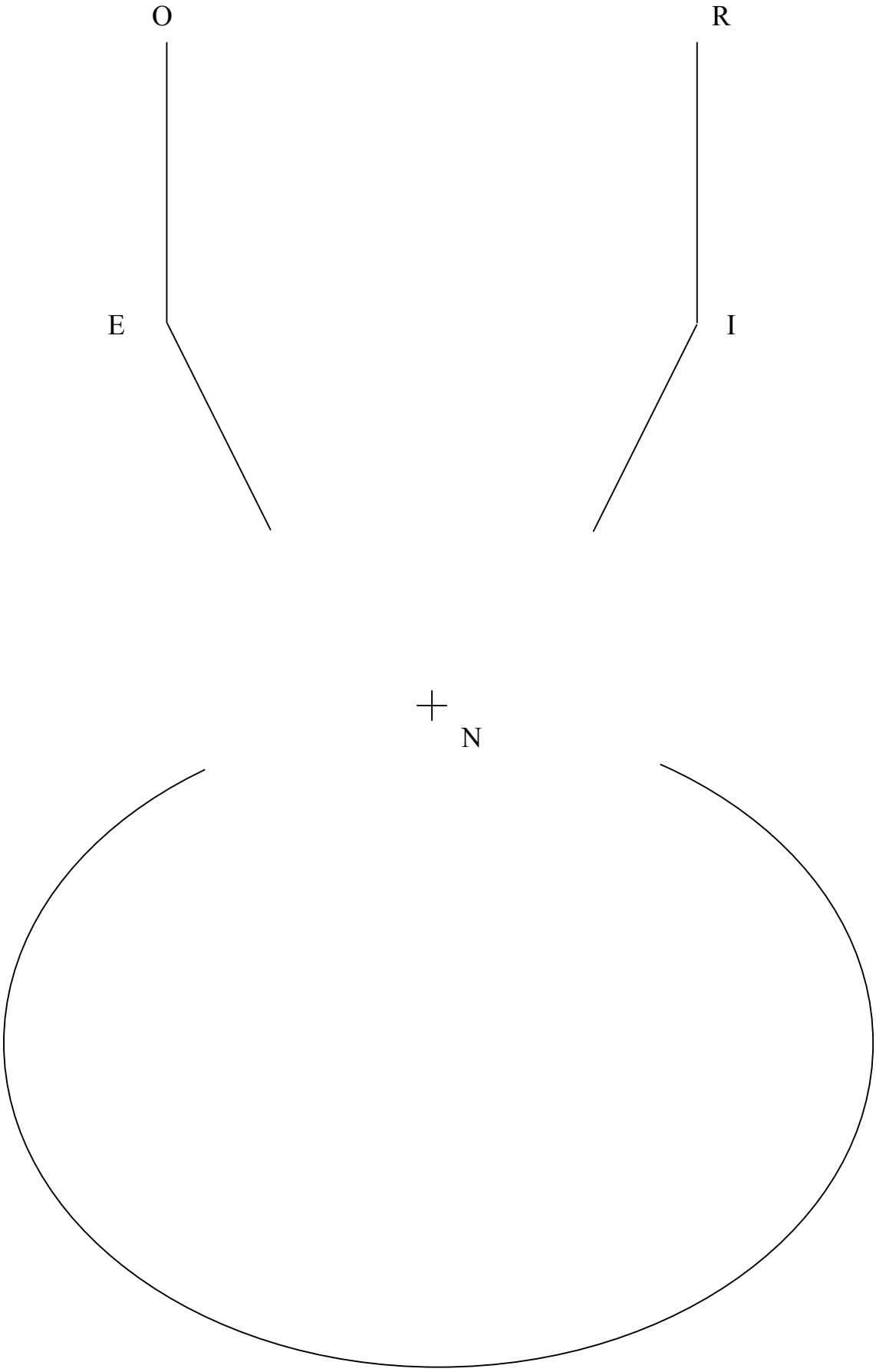
O
R
E
I
N

Construction

1) Trace le cercle de centre N et de rayon 4 cm

2) Trace deux angles $E\hat{O}L$ et $I\hat{R}T$ mesurant chacun 39°, tel que OL = RT = 4,5 cm. Les côtés [OL) et [RT) des deux angles devront être **entre les deux droites (OE) et (RI)**.

3) Trace un angle $O\hat{L}P$ de 160° tel que le coté [LP) coupent le cercle tracé au 1)

4) Trace un angle $R\hat{T}Q$ de 160° tel que le coté [TQ) coupent le cercle tracé au 1)